evropský sociální fond v ČR

EVROPSKÁ UNIE

MINISTERSTVO ŠKOLSTVÍ, MLÁDEŽE A TĚLOVÝCHOVY

OP Vzdělávání pro konkurenceschopnost

INVESTICE DO ROZVOJE VZDĚLÁVÁNÍ

Číselná osa

Matematika

Určeno pro žáky 3. ročníku

Vypracovala : Mgr. Dana Ředinová
ZŠ Brodek u Přerova

OPVK EU PŠ M 004 - XVI.

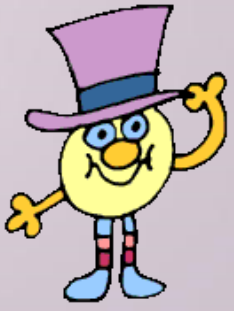

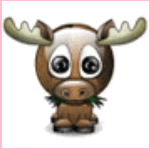

Zapište čísla vyznačená na číselné ose.

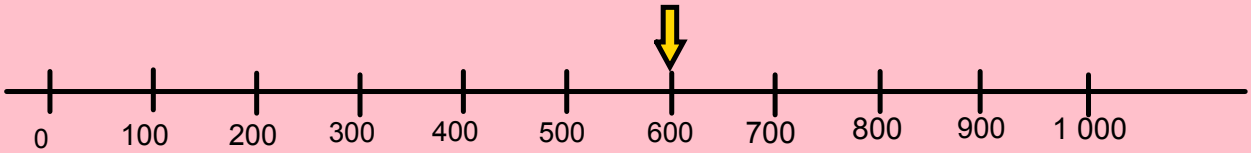

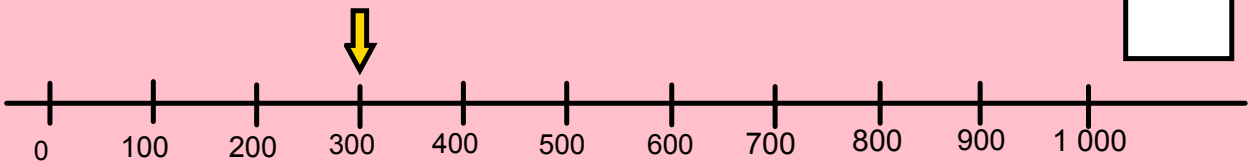

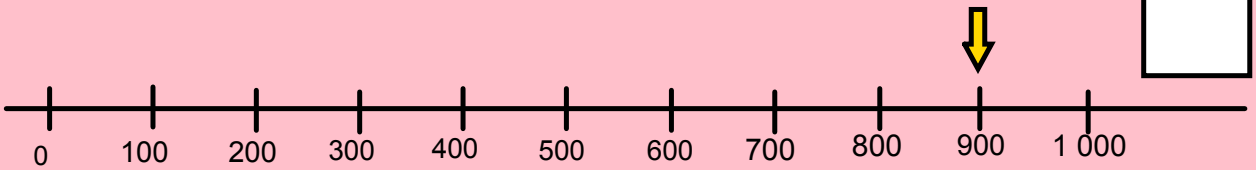

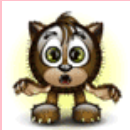

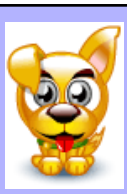

Vyznačte na číselné ose čísla 300, 800, 600, 200, 1000.

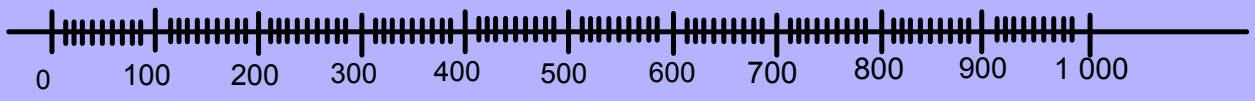

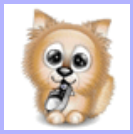

Vypište čísla 0-1000, která jste na číselné ose nevyznačili.

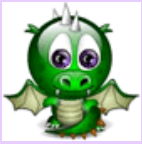

Vyznačte na číselné ose čísla 280, 730, 610, 350,910.

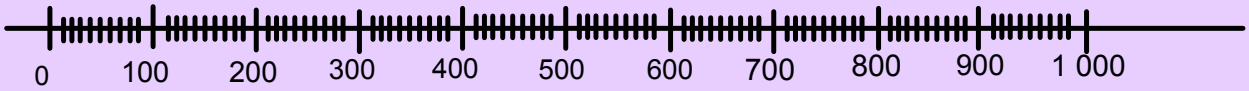

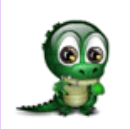

Seřaďte čísla od nejmenšího po největší.

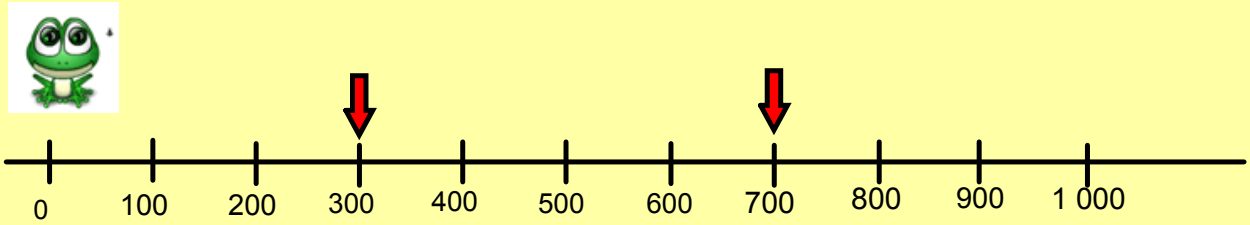

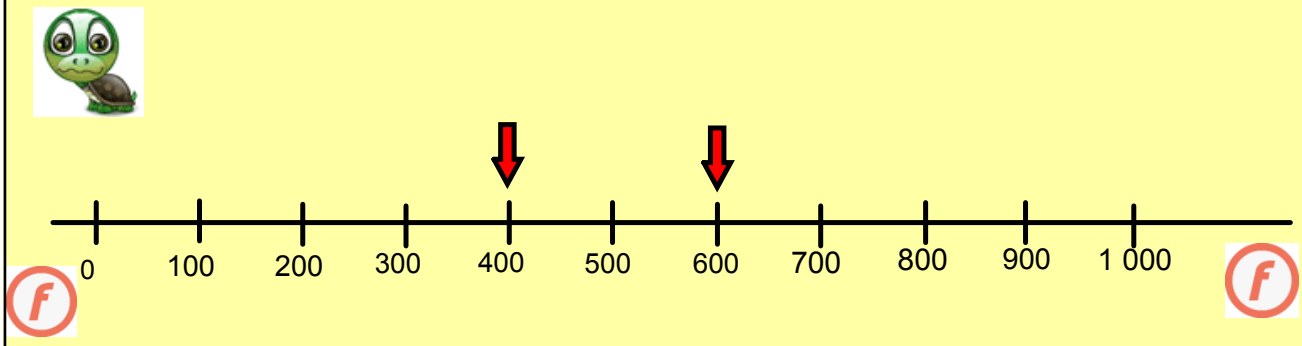

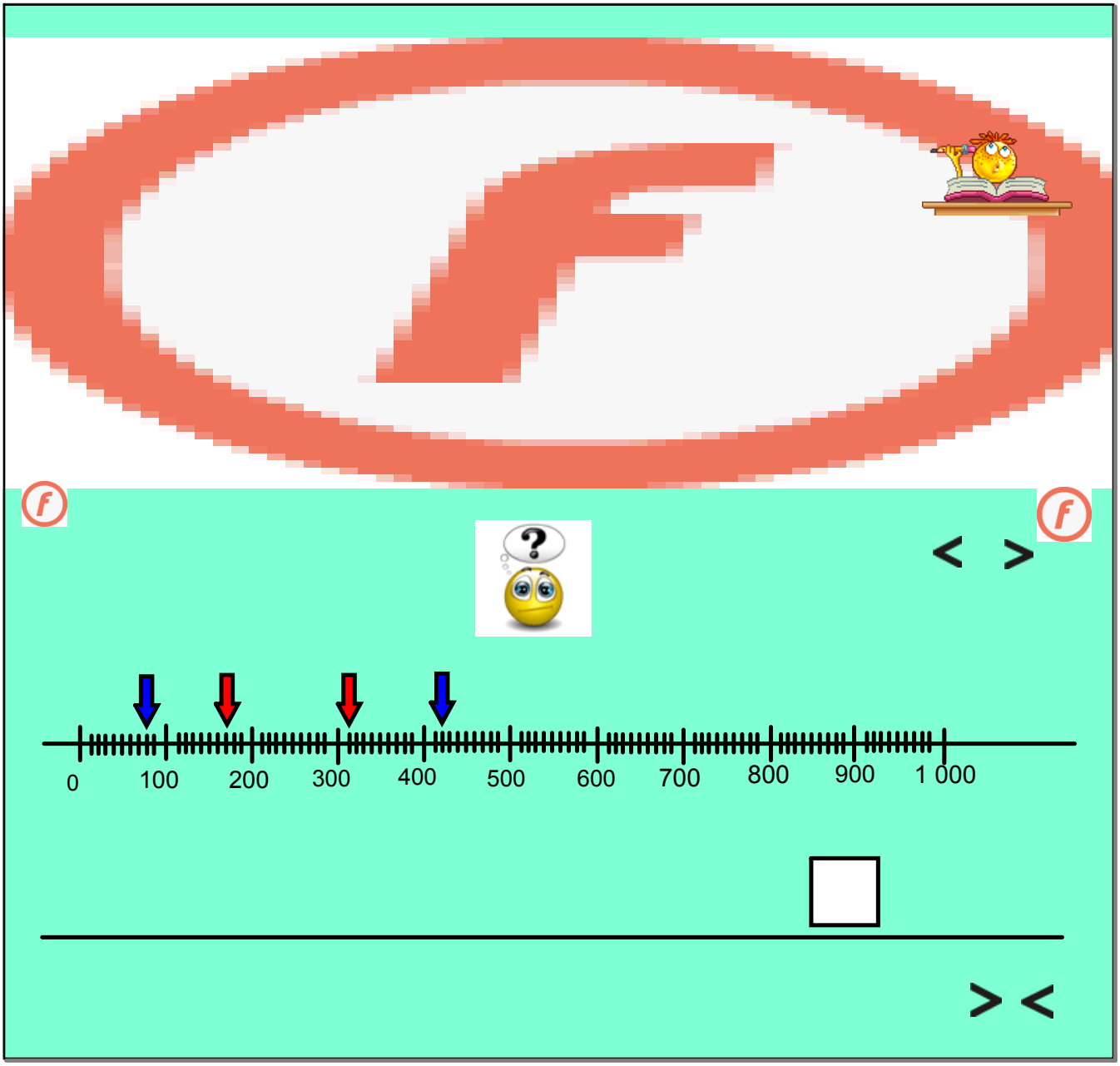

Vytvořte z čísel na číselné ose příklad na sčítání a na odčítání.

0
100
200
300
400
500
600
700
800
900
1 000
< >
> <

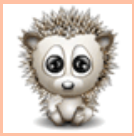

Odečtěte čísla na číselné ose. Čísla porovnejte.

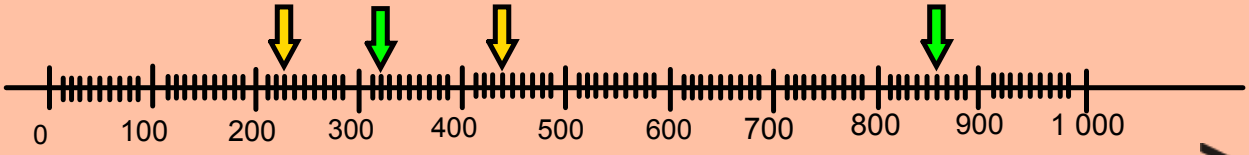

> <

Kontrolu proveďte lupou

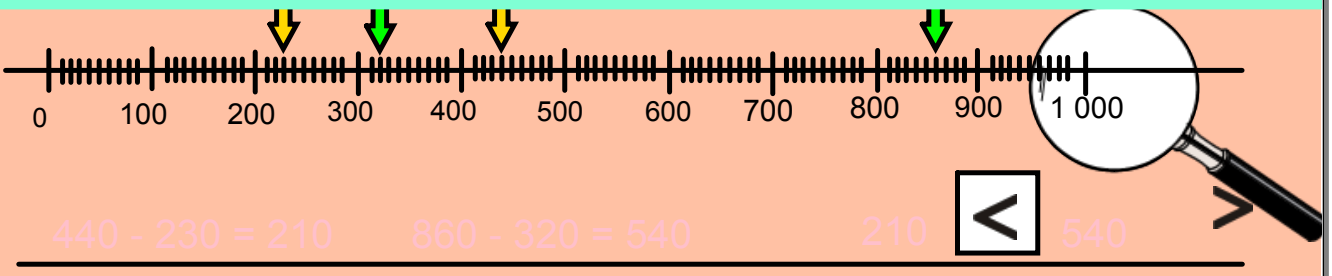

440 - 230 = 210 860 - 320 = 540 210 < 540

Odečtěte čísla na číselné ose. Čísla porovnejte.

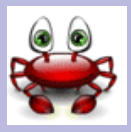

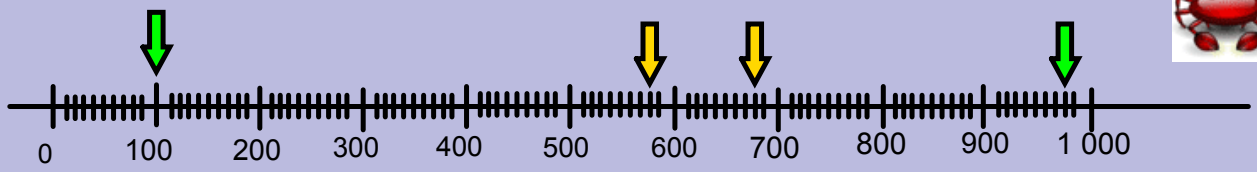

> <

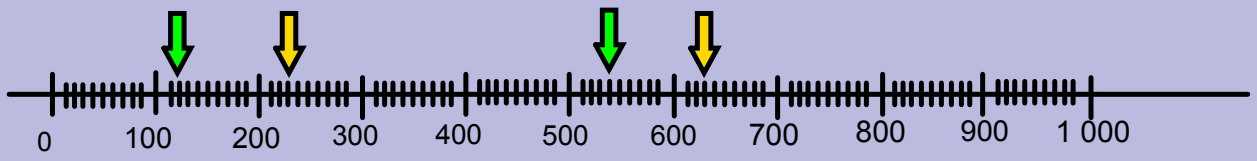

> <

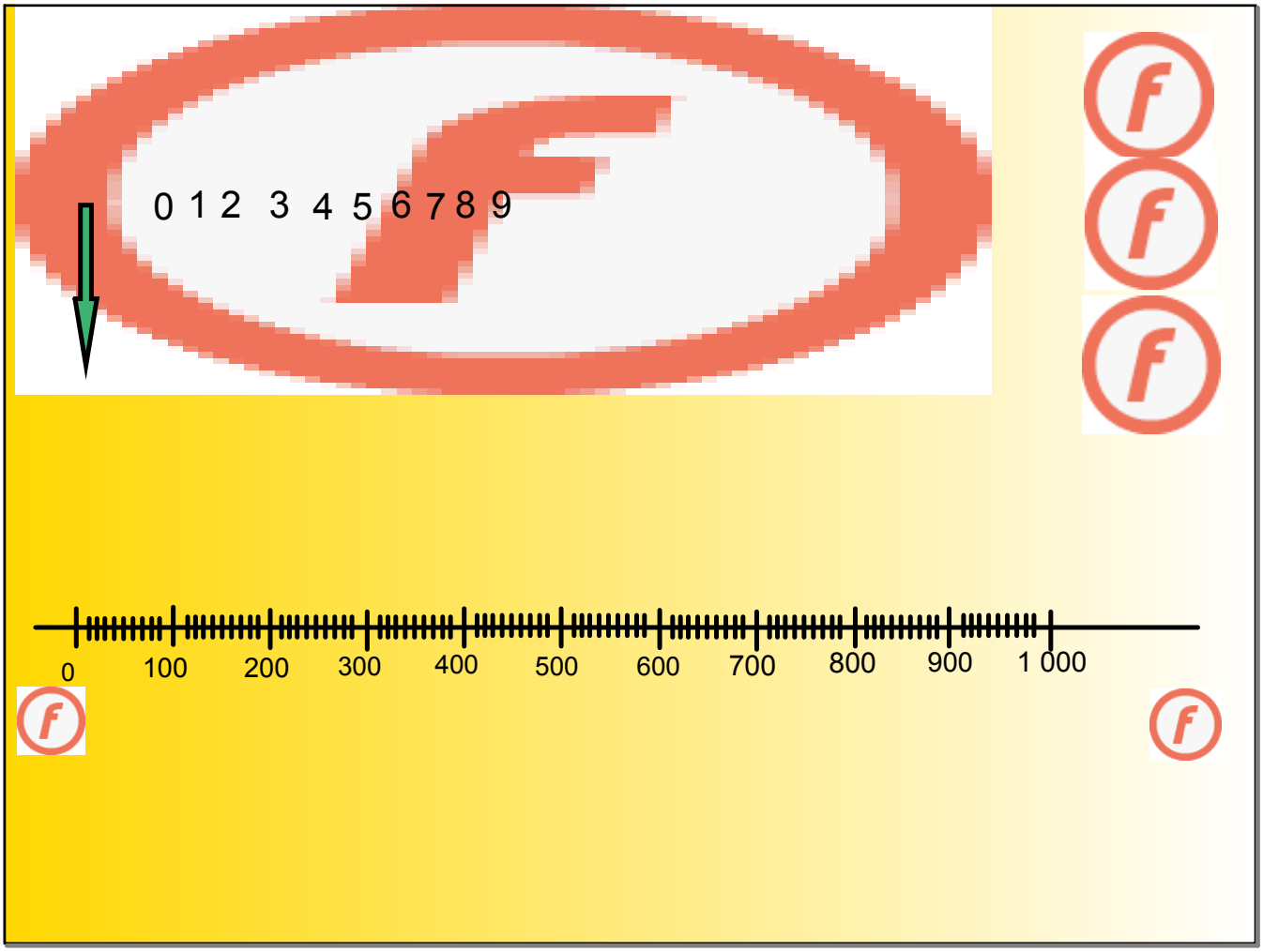
0 1 2 3 4 5 6 7 8 9
0
100
200
300
400
500
600
700
800
900
1 000

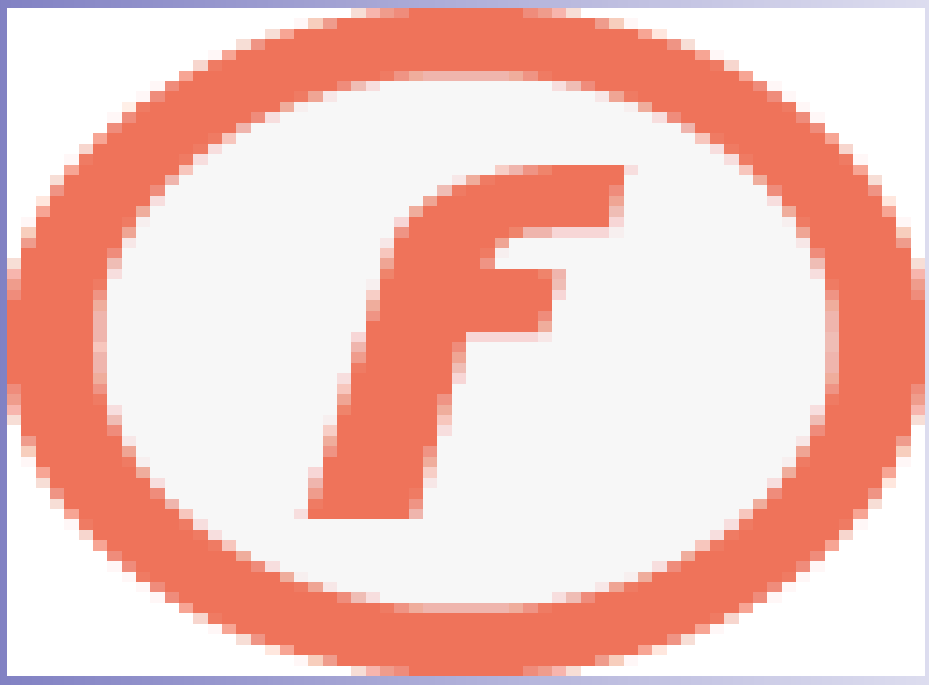

Klikni na modré kolečko .

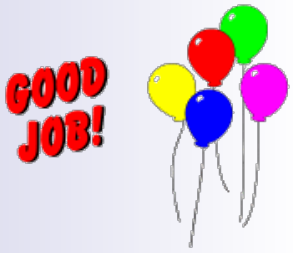

Pracovali jste skvěle ! Zahrajte si sudoku.

V tomto předváděcím sešitě byly použity obrázky z galerie SMART Notebook .
Objekty použité k vytvoření sešitu jsou součástí galerie SMART Notebook nebo jsou vlastní tvorbou autora.

Zdroje:

http://www.smajlici163.wz.cz/